# 時こくと 時間
## 時計を 見て 答えましょう１（４）

年　　組　名前

つぎの 時間は 何分ですか。

**1**

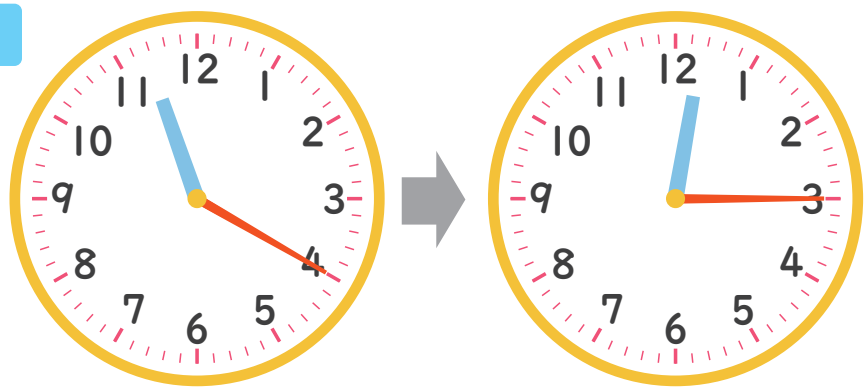

答え

**2**

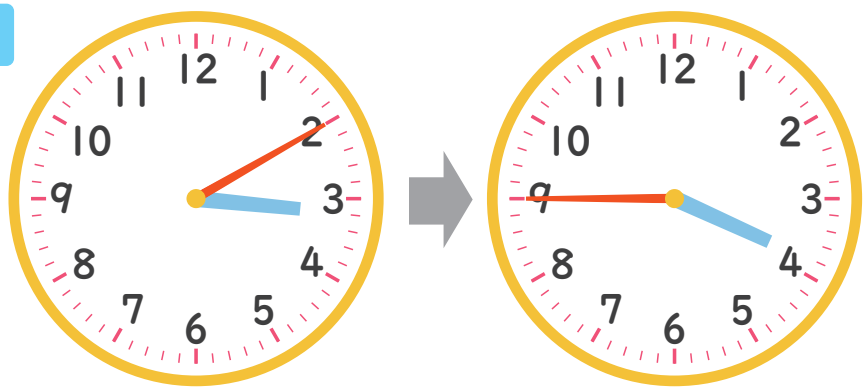

答え

**3**

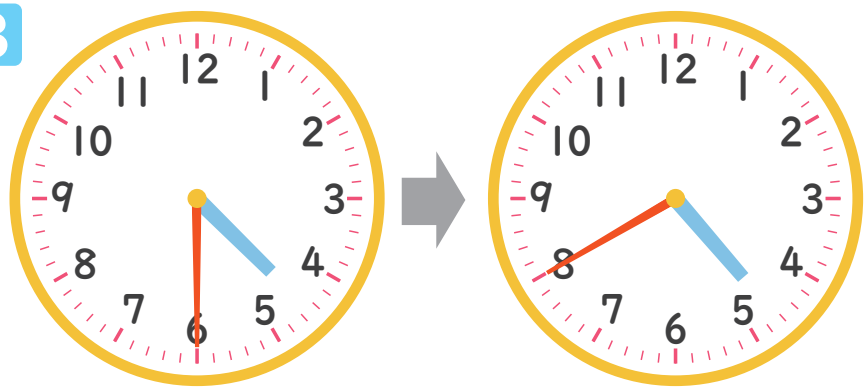

答え

**4**

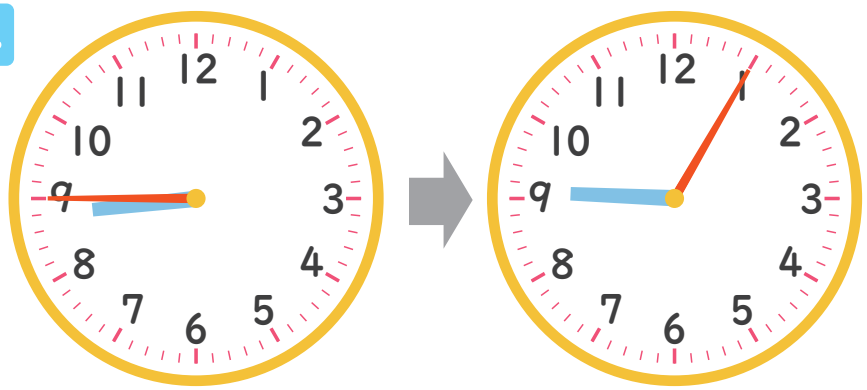

答え